Des opérations avec des grands nombres.

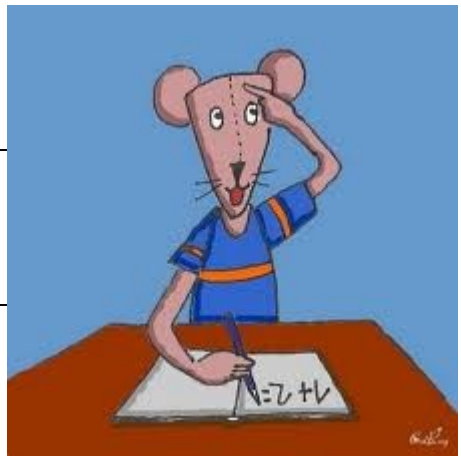

<u>Réalise l'opération suivante :</u>

8 596 200 + 4 999 000 =

Des opérations avec des grands nombres.

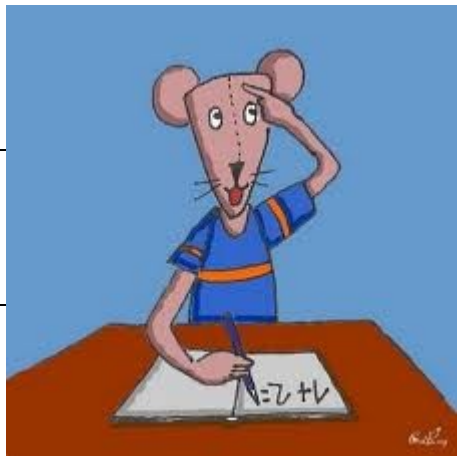

<u>Réalise l'opération suivante :</u>

2 869 000 000 + 57 900 000 =

Des opérations avec des grands nombres.

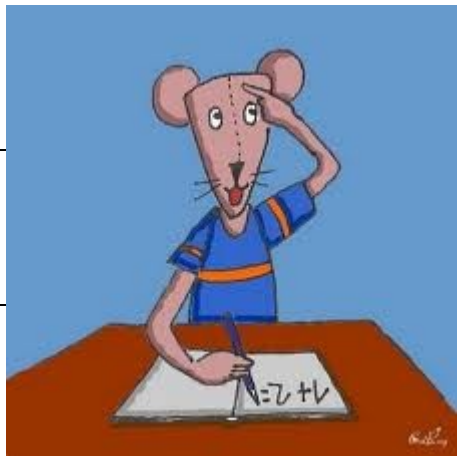

<u>Réalise l'opération suivante :</u>

778 300 000 + 149 600 000 =

Des opérations avec des grands nombres.

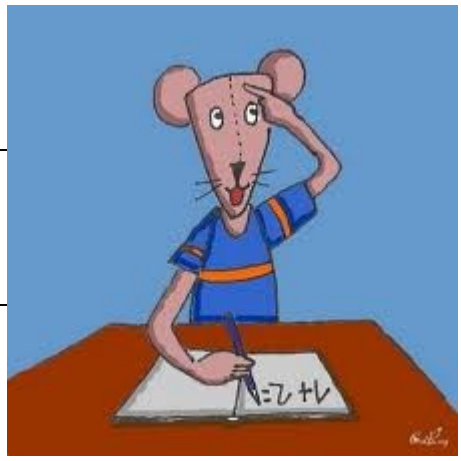

Réalise l'opération suivante :

108 200 000 + 120 600 =

Des opérations avec des grands nombres.

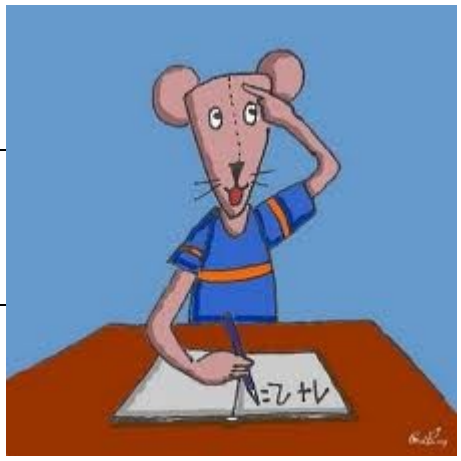

<u>Réalise l'opération suivante :</u>

1 417 000 000 + 227 900 000 =

Des opérations avec des grands nombres.

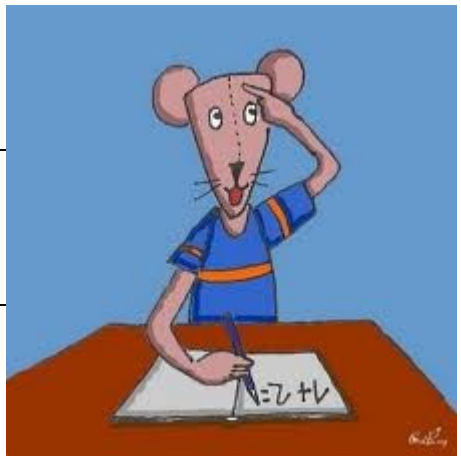

<u>Réalise l'opération suivante :</u>

4 490 000 000 + 48 600 =

Des opérations avec des grands nombres.

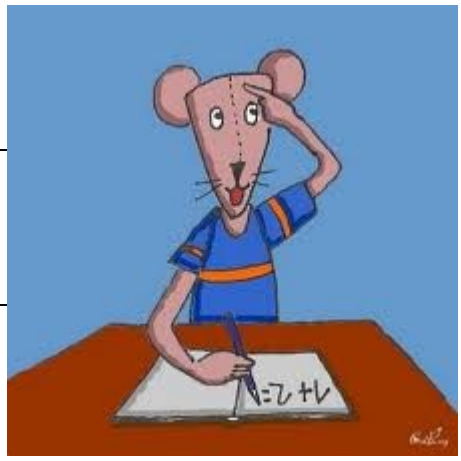

<u>Réalise l'opération suivante :</u>

230 600 + 225 100 =

Des opérations avec des grands nombres.

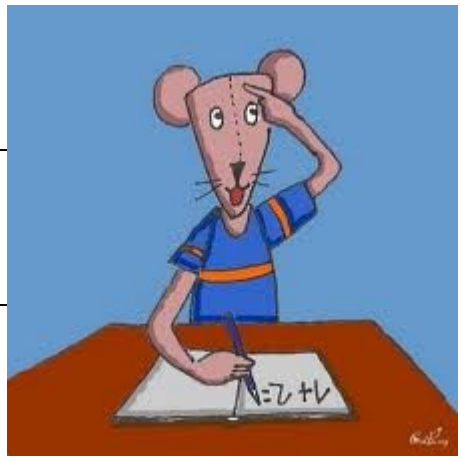

<u>Réalise l'opération suivante :</u>

2 150 000 + 272 700 =

Des opérations avec des grands nombres.

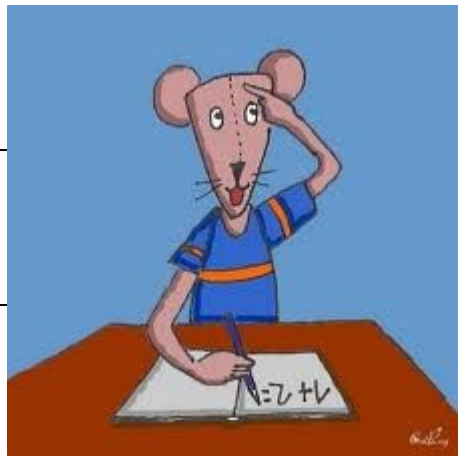

Réalise l'opération suivante :

82 422 299 + 10 472 842 =

Des opérations avec des grands nombres.

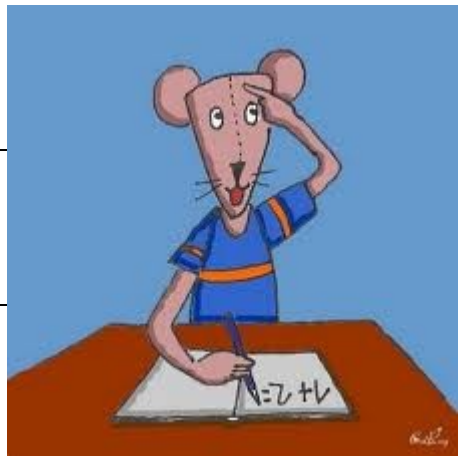

<u>Réalise l'opération suivante :</u>

45 116 894 + 161 538 000 =

Des opérations avec des grands nombres.

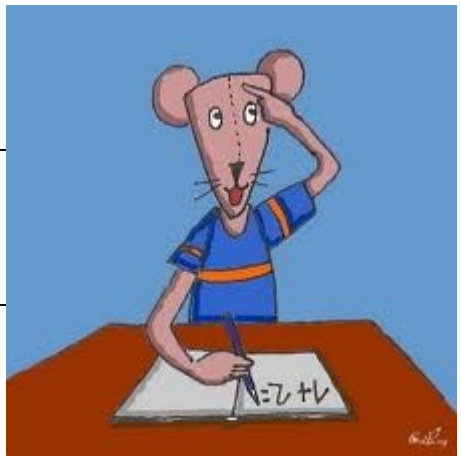

<u>Réalise l'opération suivante :</u>

6 258 133 509 + 462 690 =

Des opérations avec des grands nombres.

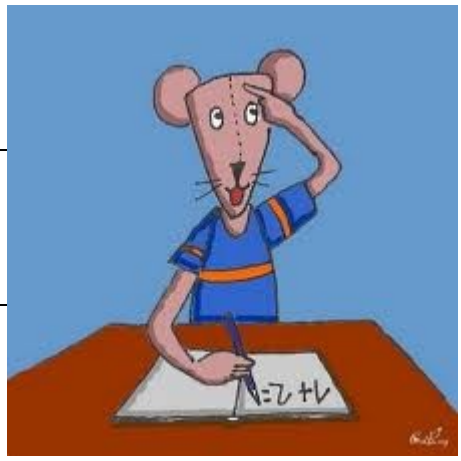

<u>Réalise l'opération suivante :</u>

506 030 + 41 285 =