Calcule la durée ?

Calcule la durée entre les deux moments indiqués.

Calcule la durée entre **2 H 45 minutes** et **4 H**

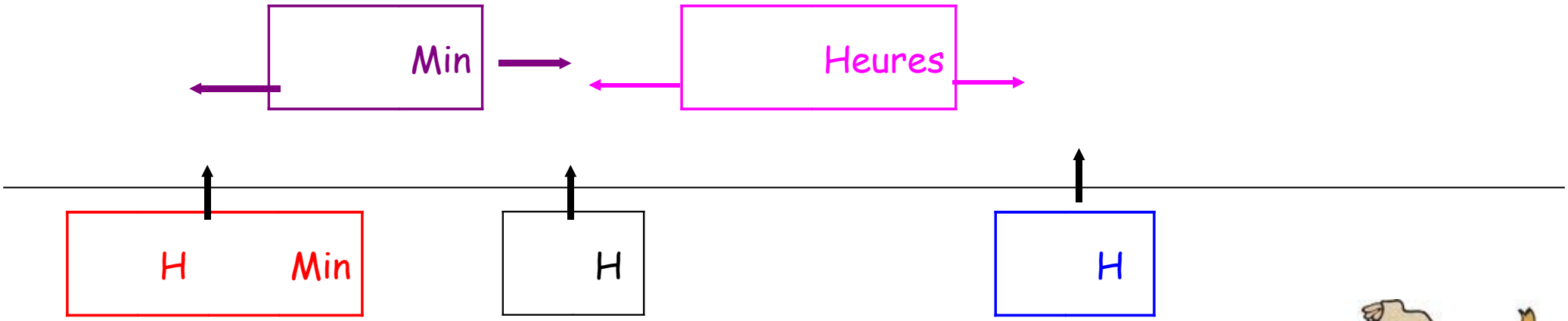

Il y a donc _____ heures _____ minutes.

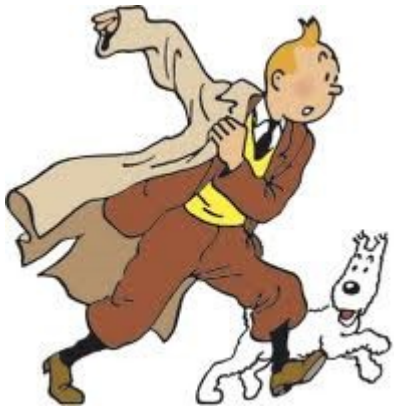

Calcule la durée ?

Calcule la durée entre les deux moments indiqués.

Calcule la durée entre **6 H 50 minutes** et **9 H**

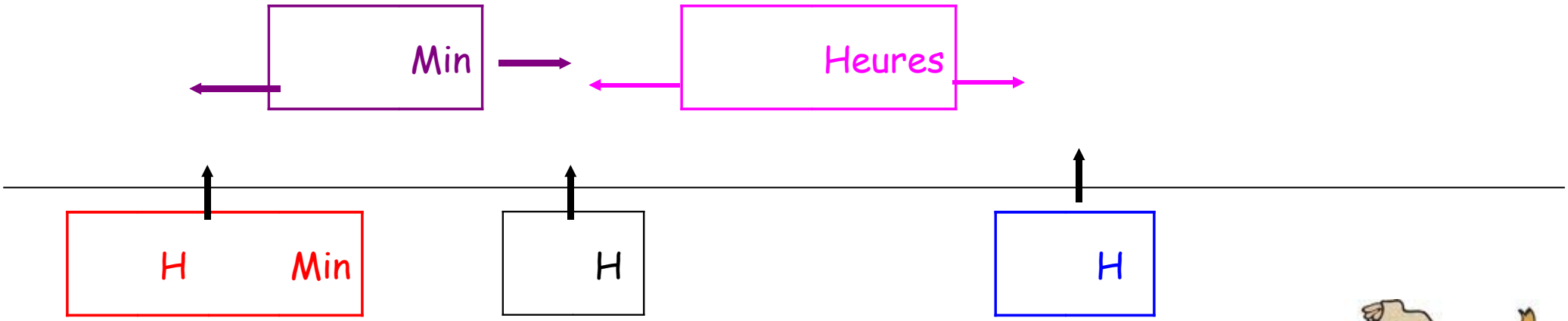

Il y a donc _____ heures _____ minutes.

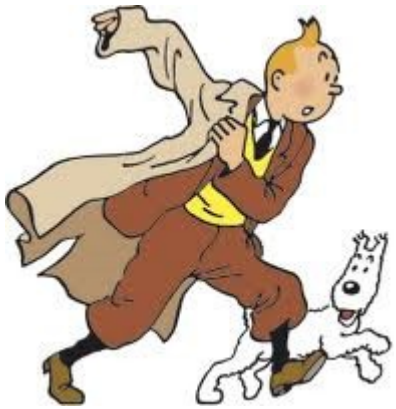

Calcule la durée ?

Calcule la durée entre les deux moments indiqués.

Calcule la durée entre **4** **H** **35** **minutes** et **10** **H**

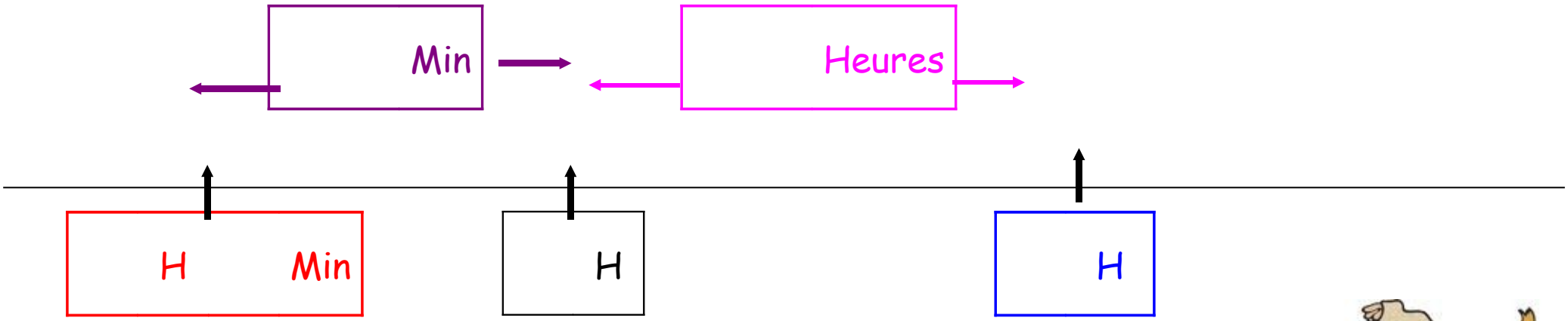

Il y a donc heures minutes.

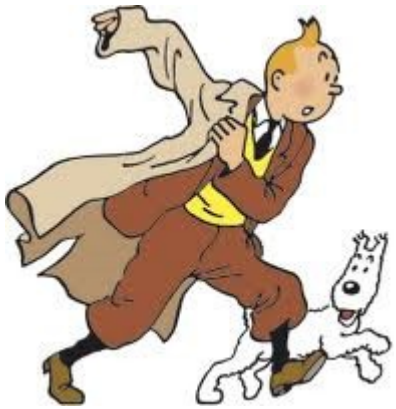

Calcule la durée ?

Calcule la durée entre les deux moments indiqués.

Calcule la durée entre **7 H 18 minutes** et **12 H**

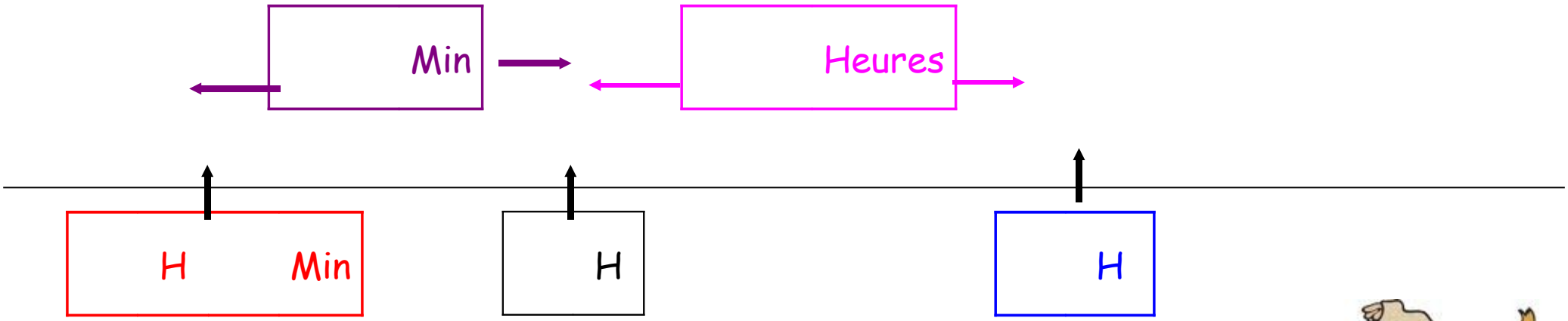

Il y a donc _____ heures _____ minutes.

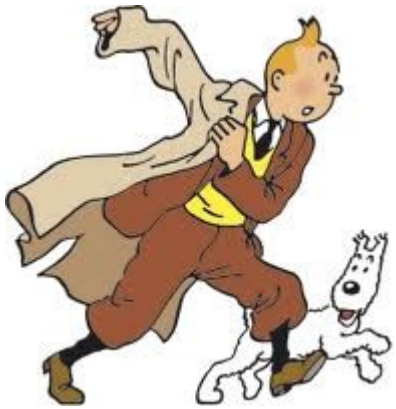

Calcule la durée ?

Calcule la durée entre les deux moments indiqués.

Calcule la durée entre **8 H 22 minutes** et **15 H**

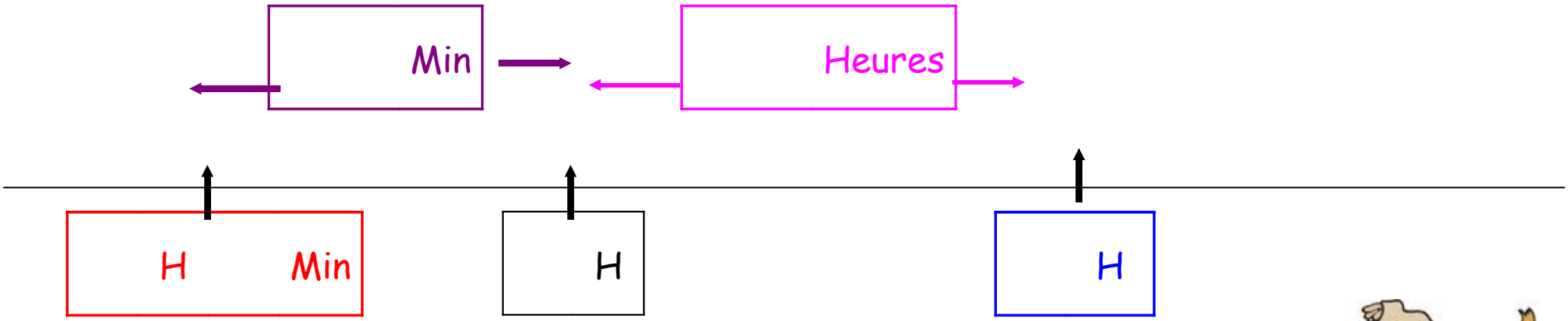

Il y a donc _____ heures _____ minutes.

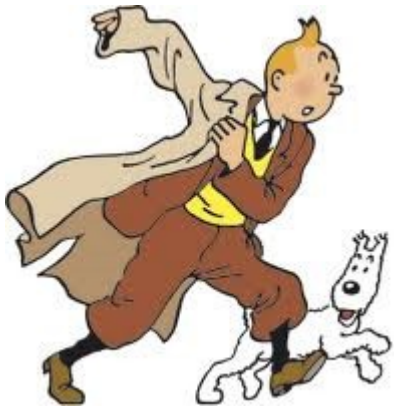

Calcule la durée ?

Calcule la durée entre les deux moments indiqués.

Calcule la durée entre **4 H 56 minutes** et **7 H**

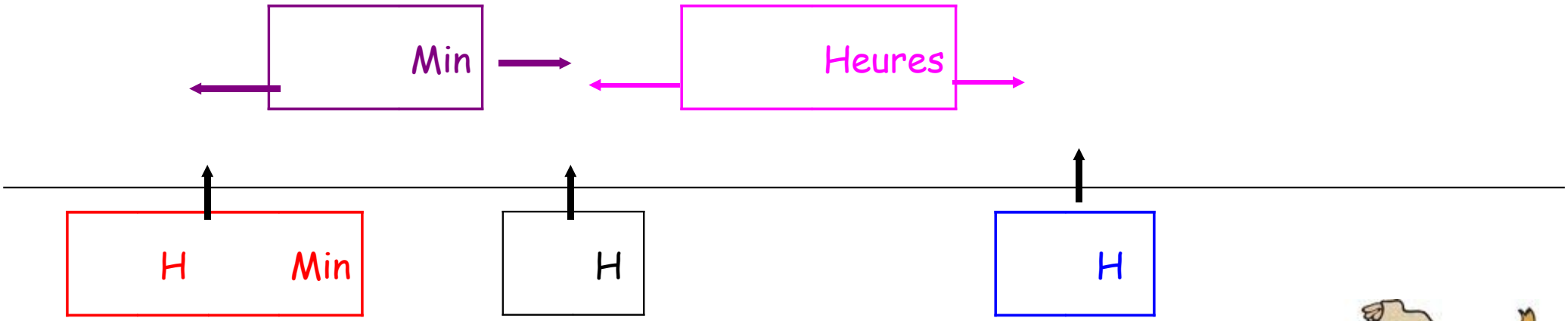

Il y a donc _____ heures _____ minutes.

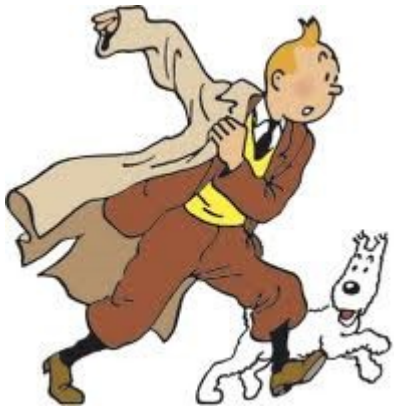

Calcule la durée ?

Calcule la durée entre les deux moments indiqués.

Calcule la durée entre **9 H 18 minutes** et **18 H**

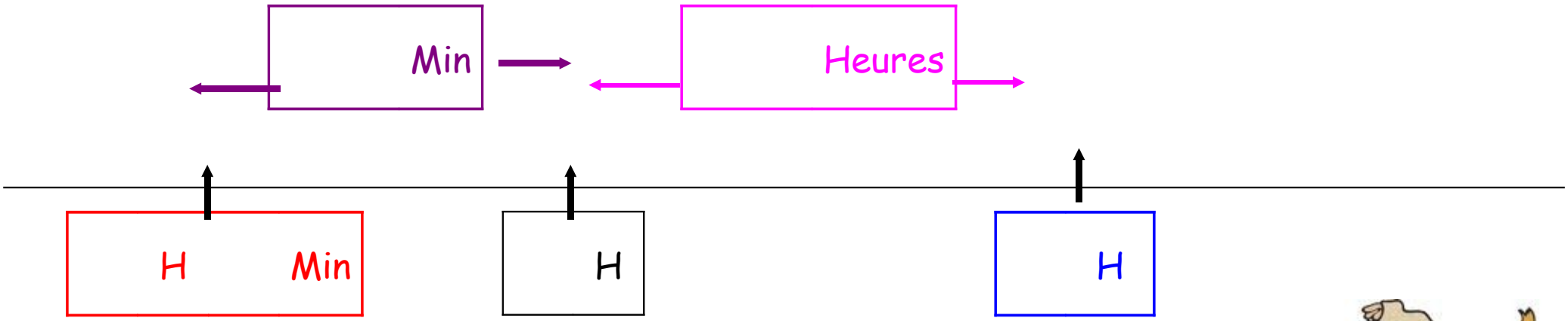

Il y a donc _____ heures _____ minutes.

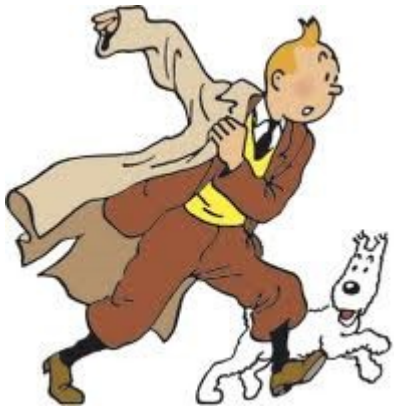

Calcule la durée ?

Calcule la durée entre les deux moments indiqués.

Calcule la durée entre **5 H 36 minutes** et **8 H**

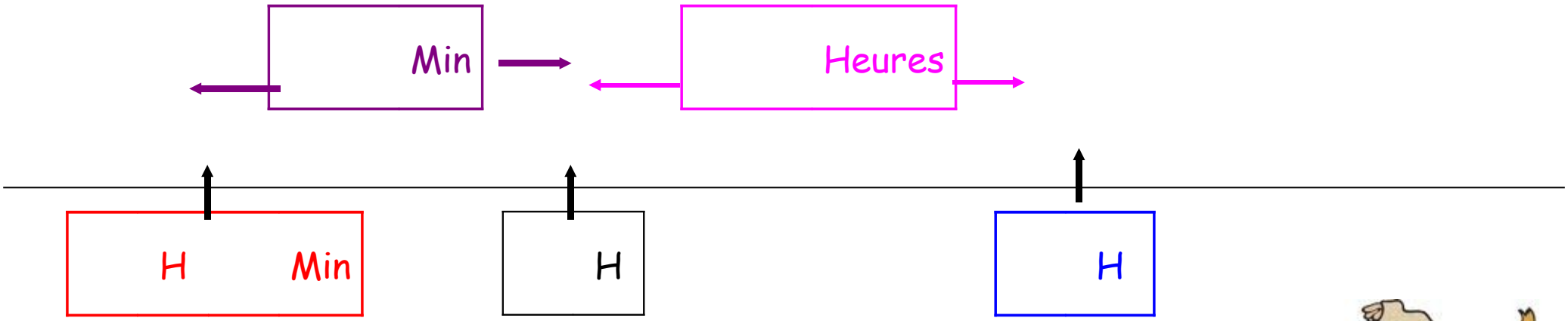

Il y a donc _____ heures _____ minutes.

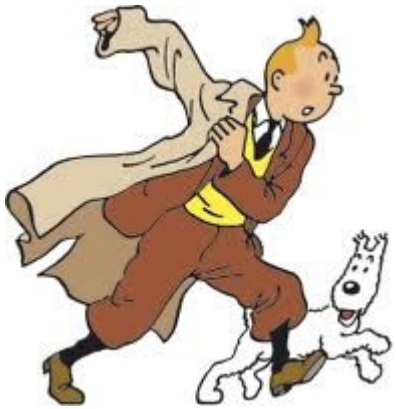

Calcule la durée ?

Calcule la durée entre les deux moments indiqués.

Calcule la durée entre **7 H 28 minutes** et **9 H**

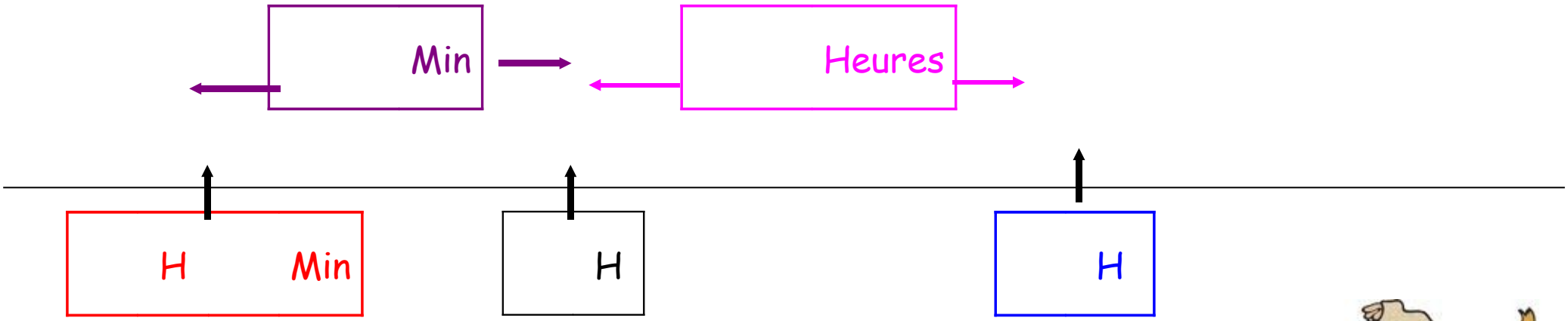

Il y a donc _____ heures _____ minutes.

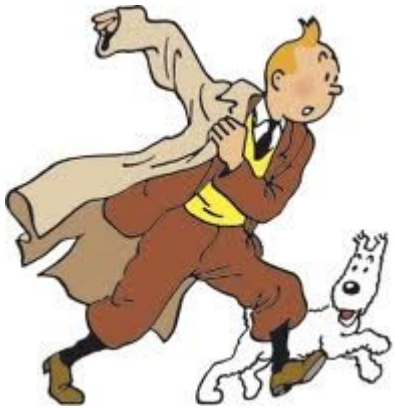

Calcule la durée ?

Calcule la durée entre les deux moments indiqués.

Calcule la durée entre **1 H 27 minutes** et **6 H**

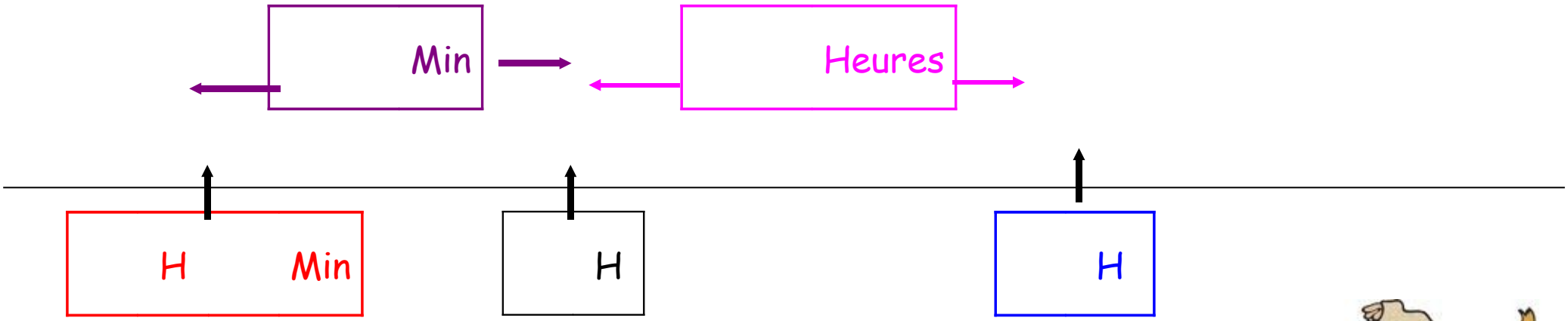

Il y a donc _____ heures _____ minutes.

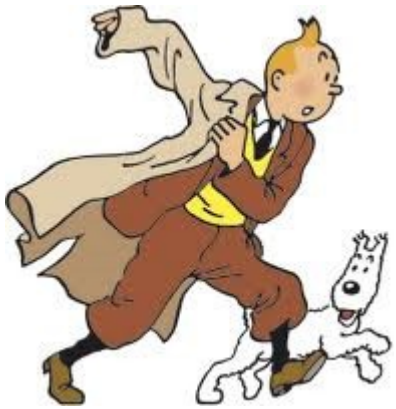

Calcule la durée ?

Calcule la durée entre les deux moments indiqués.

Calcule la durée entre **4** **H** **31** **minutes** et **10** **H**

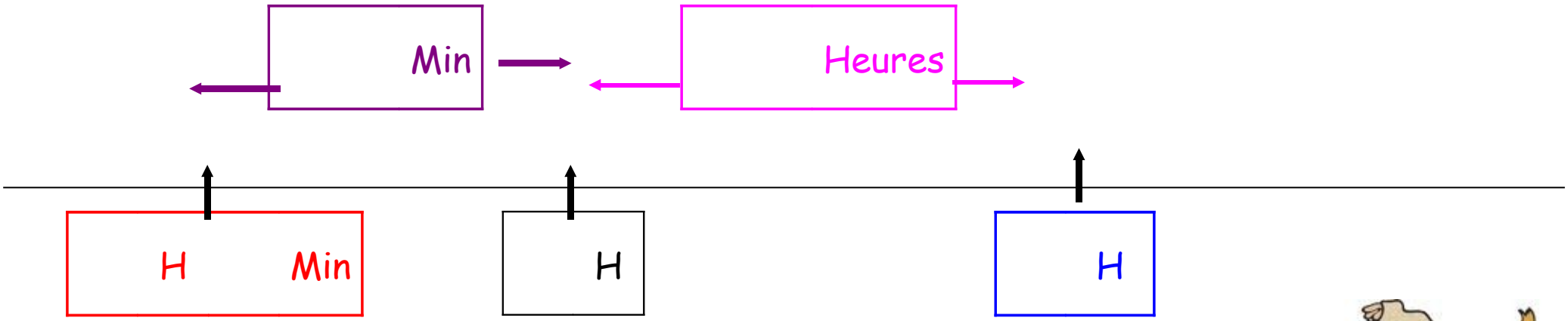

Il y a donc heures minutes.

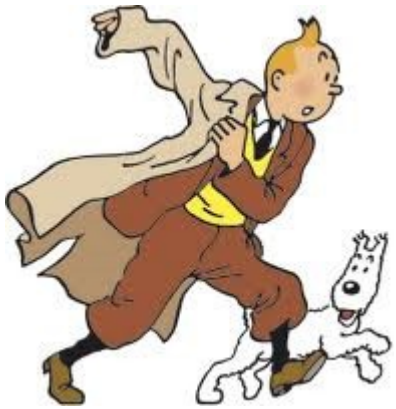

Calcule la durée ?

Calcule la durée entre les deux moments indiqués.

Calcule la durée entre **7 H 12 minutes** et **13 H**

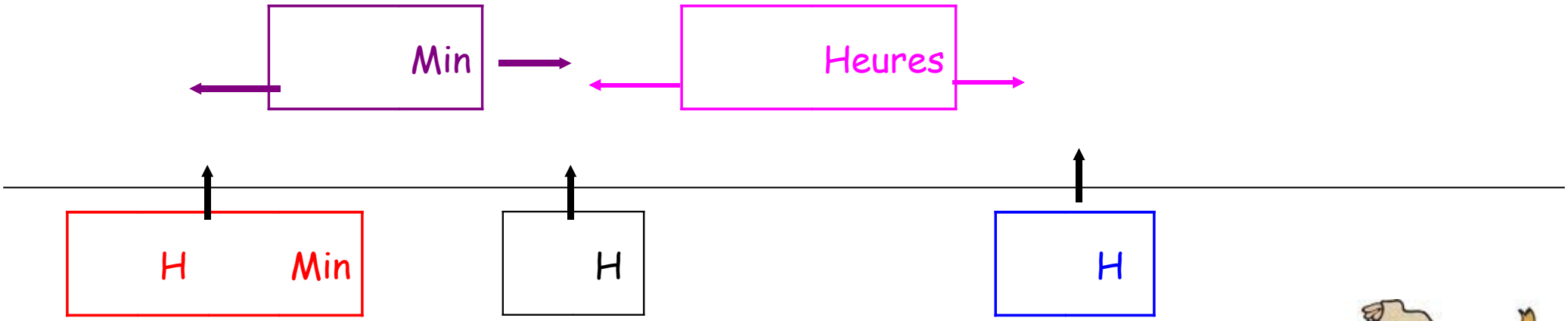

Il y a donc _____ heures _____ minutes.

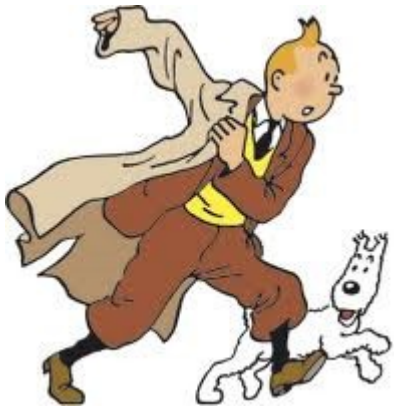

Calcule la durée ?

Calcule la durée entre les deux moments indiqués.

Calcule la durée entre **10 H 20 minutes** et **17 H**

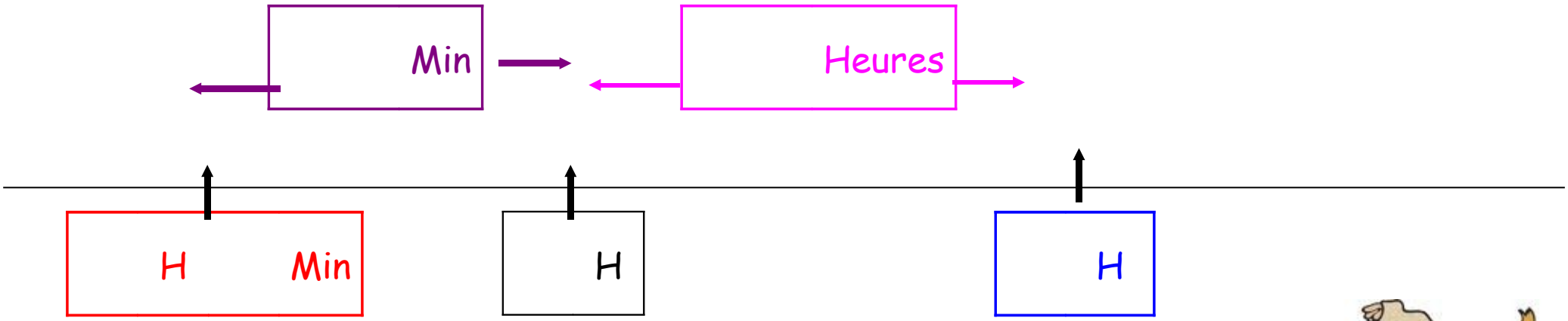

Il y a donc _____ heures _____ minutes.

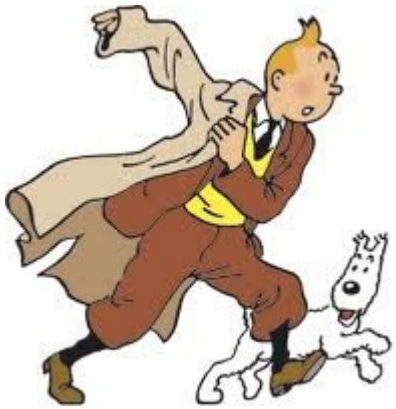

Calcule la durée ?

Calcule la durée entre les deux moments indiqués.

Calcule la durée entre **3 H 47 minutes** et **8 H**

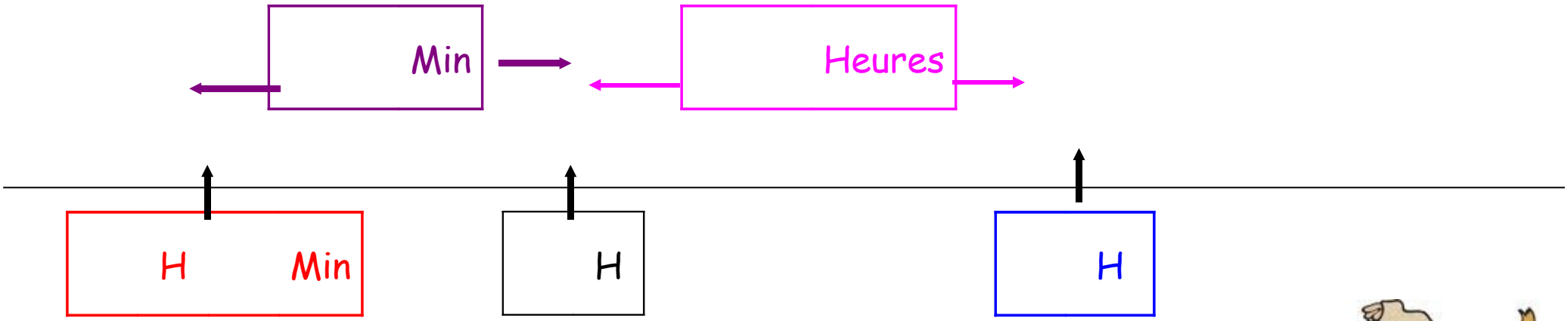

Il y a donc _____ heures _____ minutes.

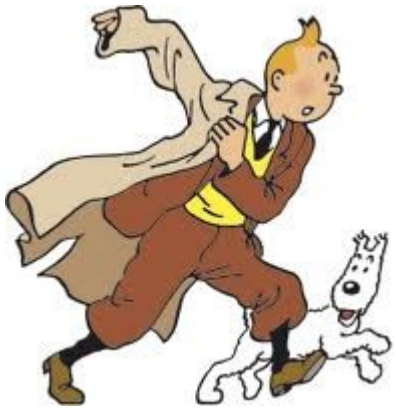

Calcule la durée ?

Calcule la durée entre les deux moments indiqués.

Calcule la durée entre **6 H 23 minutes** et **17 H**

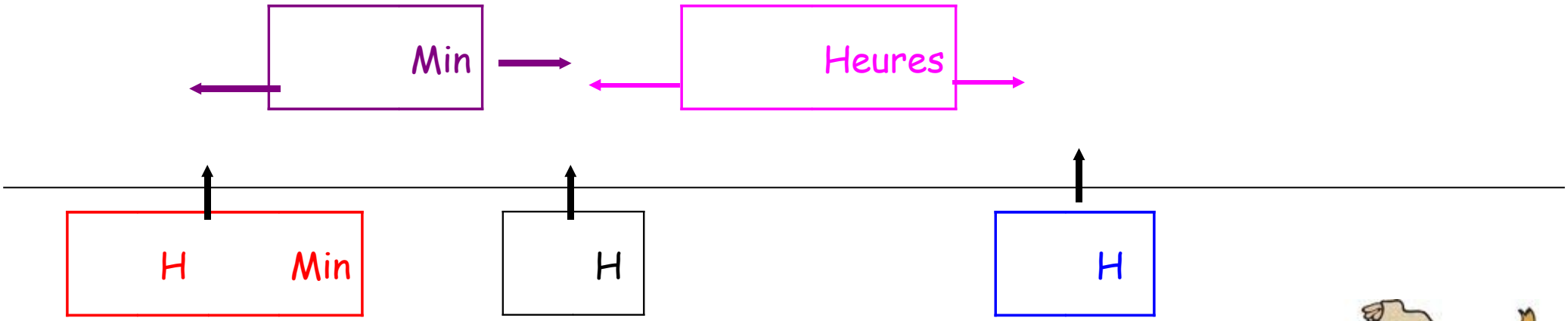

Il y a donc _____ heures _____ minutes.

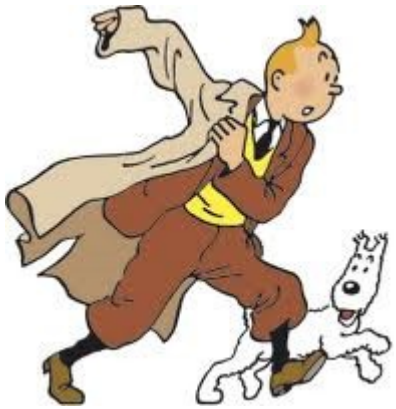

Calcule la durée ?

Calcule la durée entre les deux moments indiqués.

Calcule la durée entre **2 H 38 minutes** et **9 H**

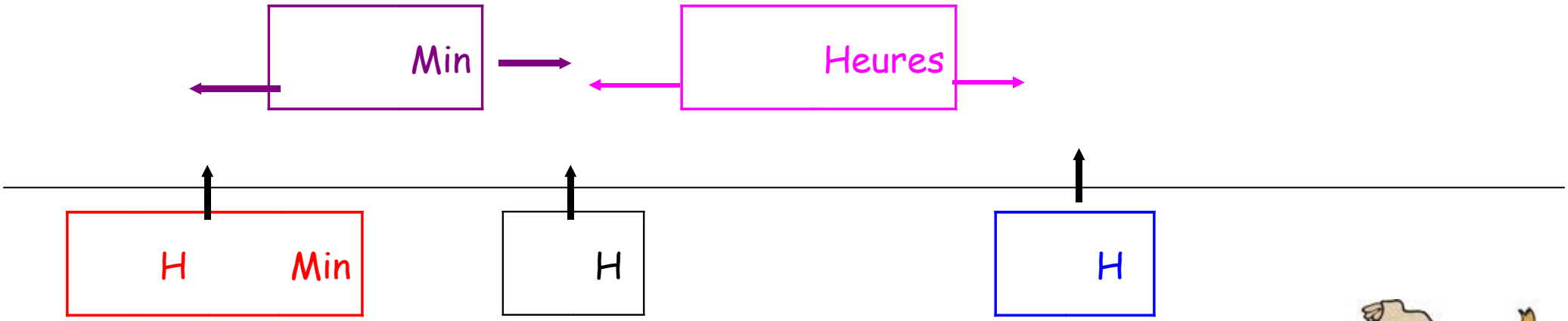

Il y a donc _____ heures _____ minutes.

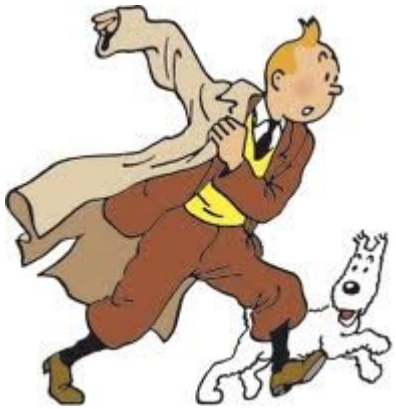

Calcule la durée ?

Calcule la durée entre les deux moments indiqués.

Calcule la durée entre **3 H 12 minutes** et **7 H**

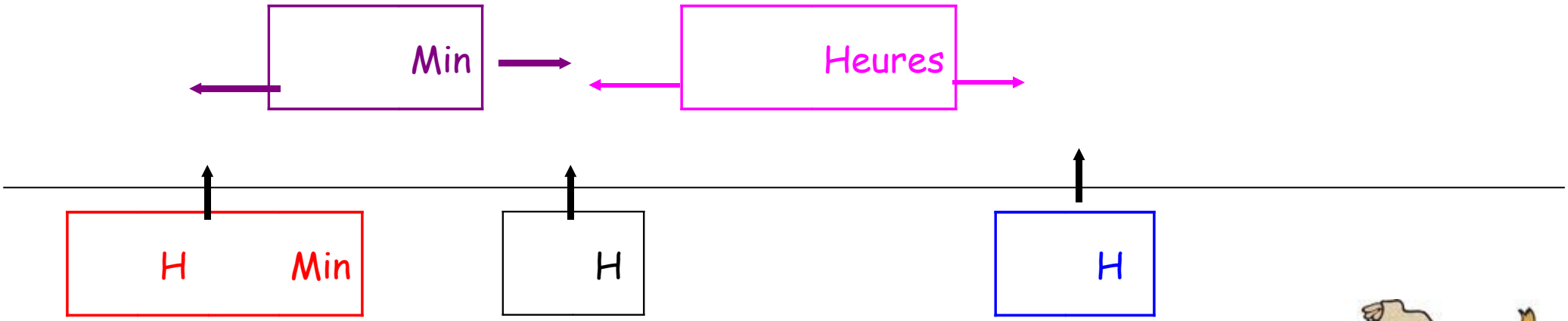

Il y a donc _____ heures _____ minutes.

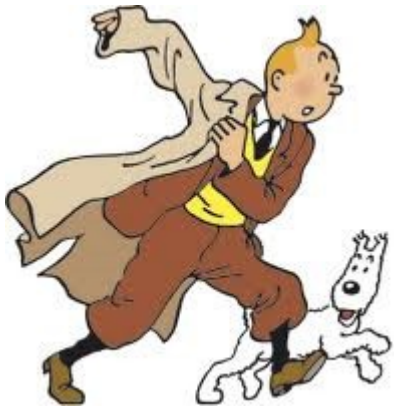

Calcule la durée ?

Calcule la durée entre les deux moments indiqués.

Calcule la durée entre **2** **H** **54** **minutes** et **16** **H**

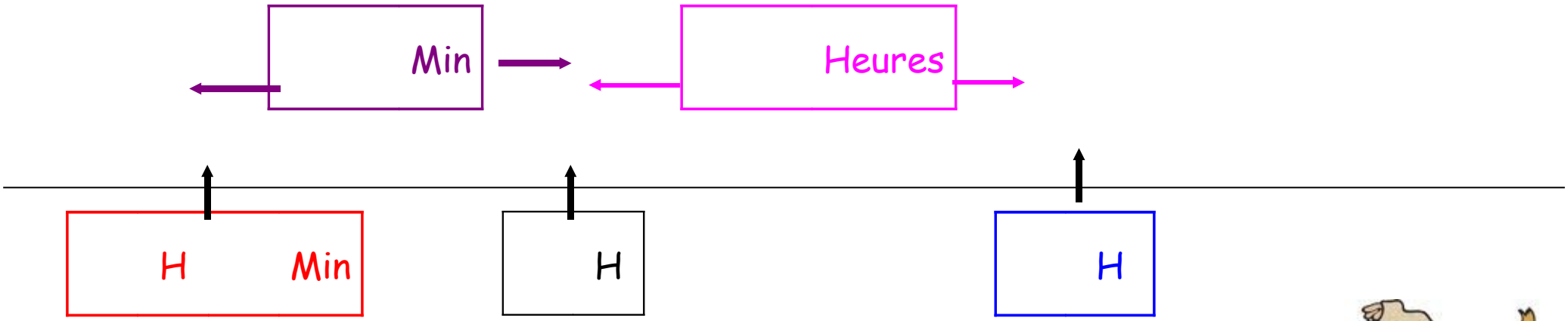

Il y a donc _____ heures _____ minutes.

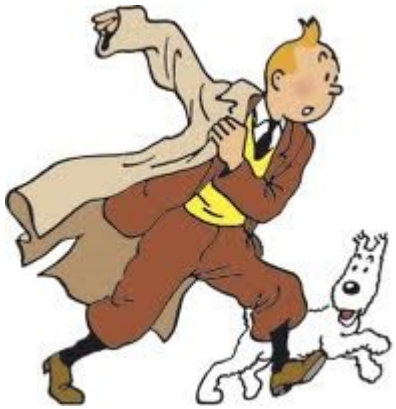

Calcule la durée ?

Calcule la durée entre les deux moments indiqués.

Calcule la durée entre **15 H 28 minutes** et **20 H**

Min

Heures

H Min

H

H

Il y a donc _____ heures _____ minutes.

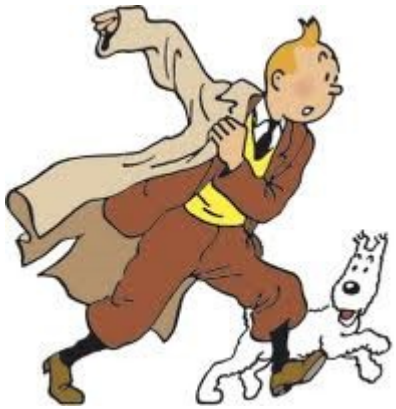

Calcule la durée ?

Calcule la durée entre les deux moments indiqués.

Calcule la durée entre **14 H 39 minutes** et **18 H**

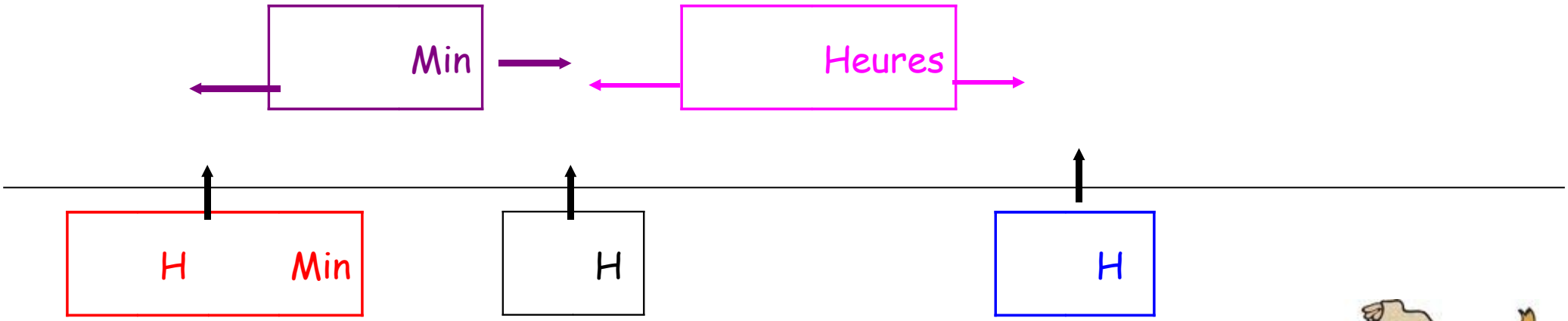

Il y a donc _____ heures _____ minutes.

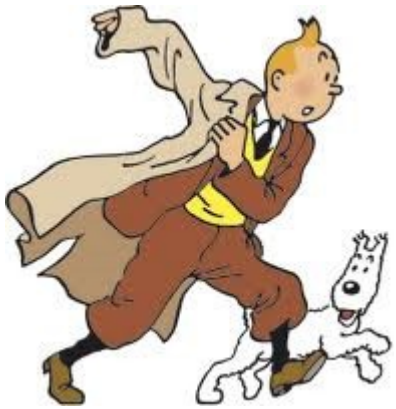

Calcule la durée ?

Calcule la durée entre les deux moments indiqués.

Calcule la durée entre **7 H 09 minutes** et **16 H**

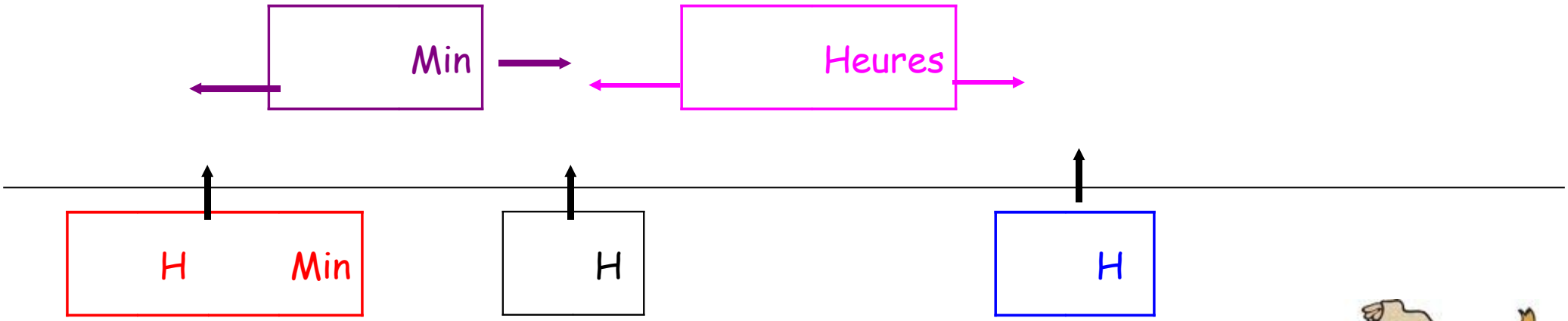

Il y a donc _____ heures _____ minutes.

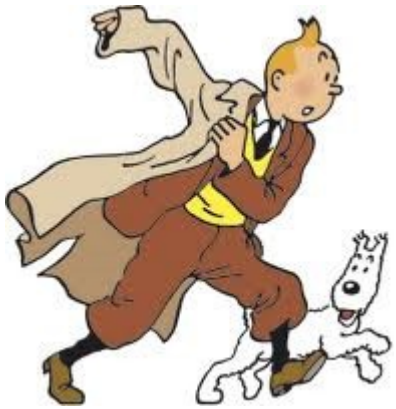

Calcule la durée ?

Calcule la durée entre les deux moments indiqués.

Calcule la durée entre **18 H 15 minutes** et **21 H**

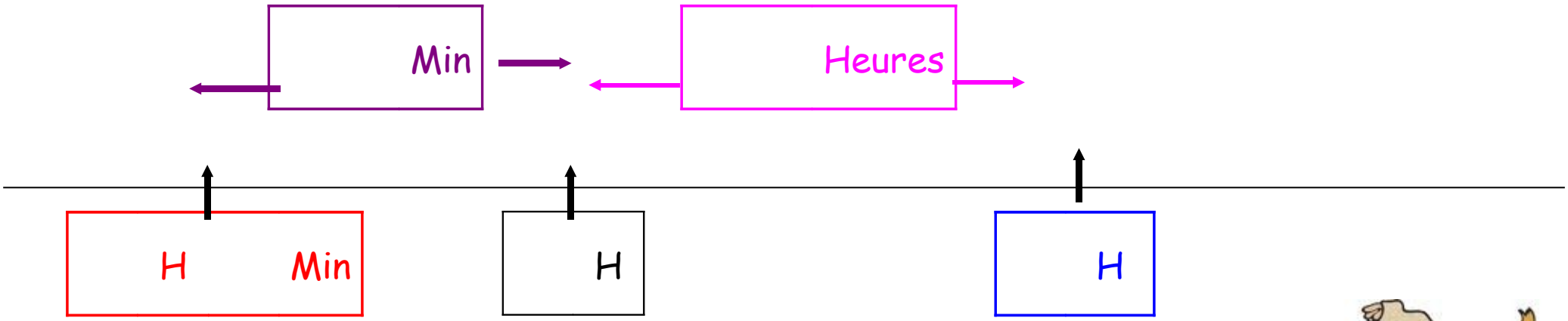

Il y a donc _____ heures _____ minutes.

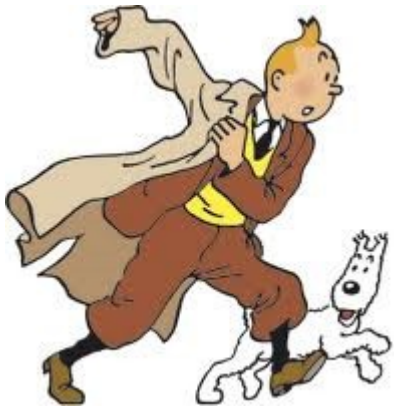

Calcule la durée ?

Calcule la durée entre les deux moments indiqués.

Calcule la durée entre **19 H 10 minutes** et **22 H**

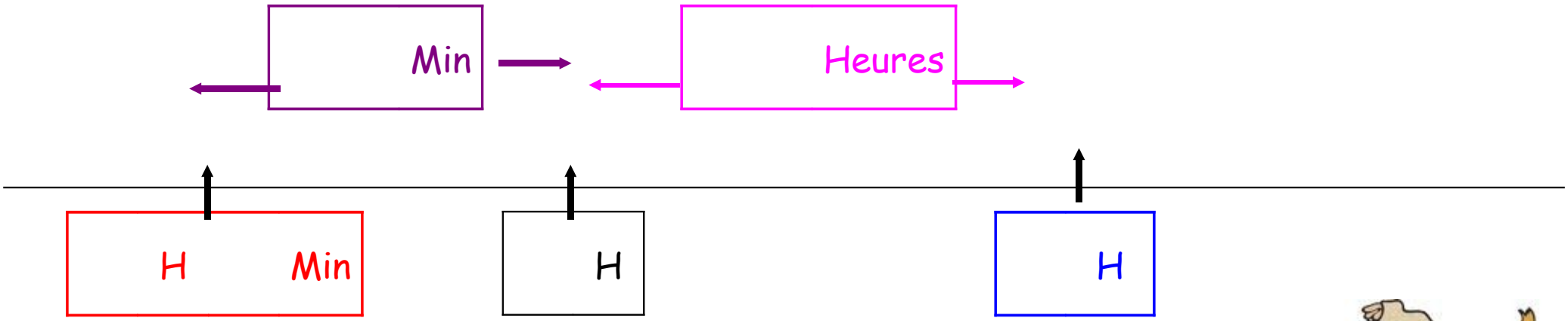

Il y a donc _____ heures _____ minutes.

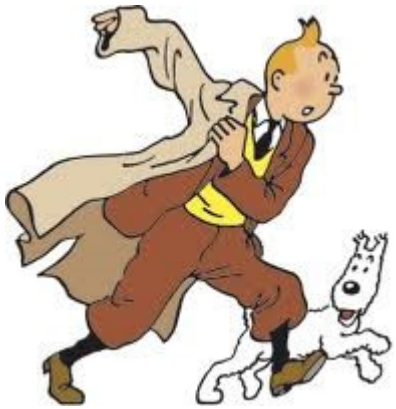

Calcule la durée ?

Calcule la durée entre les deux moments indiqués.

Calcule la durée entre **21 H 46 minutes** et **23 H**

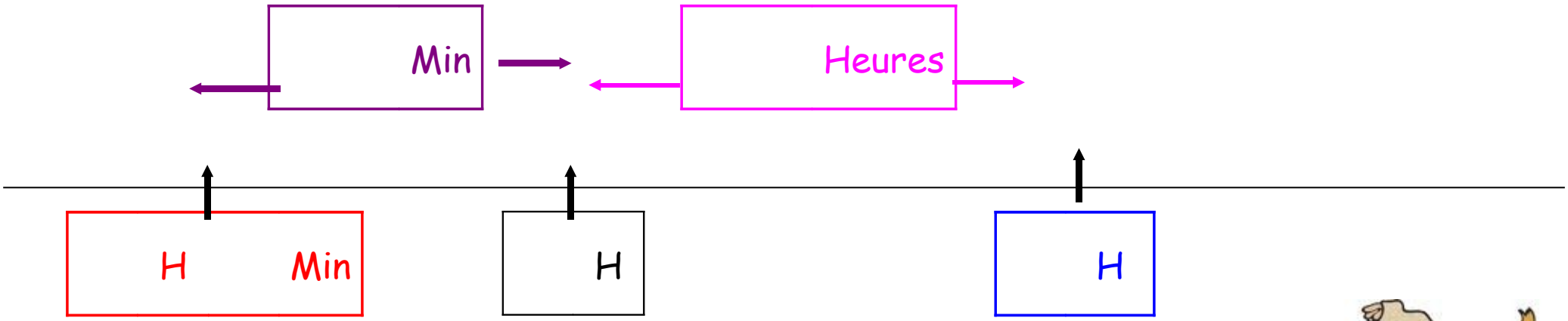

Il y a donc _____ heures _____ minutes.

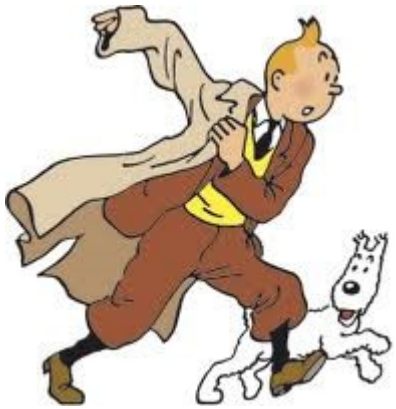