Ai-je assez d'argent pour acheter cet objet ?

Pour pouvoir acheter cet objet,il faut que le nombre de l'argent qui est dans mon porte monnaie soit plus grand ou pareil que le prix de l'objet.

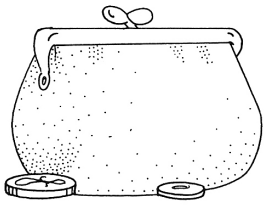	Dans mon porte monnaie, j'ai **5 euros.**

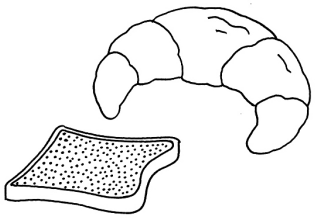	Un croissant coûte **1 euro.**

Est-ce que j'ai assez d'argent pour acheter le croissant ?

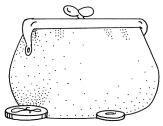 Argent dans mon porte monnaie		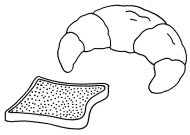 Prix du croissant

Possible / impossible

Ai-je assez d'argent pour acheter cet objet ?

Pour pouvoir acheter cet objet,il faut que le nombre de l'argent qui est dans mon porte monnaie soit plus grand ou pareil que le prix de l'objet.

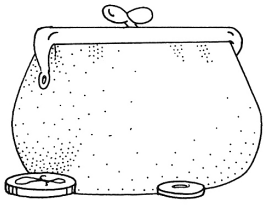	Dans mon porte monnaie, j'ai **5 euros.**

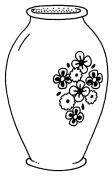	Un vase coûte **8 euros.**

Est-ce que j'ai assez d'argent pour acheter le croissant ?

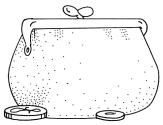 Argent dans mon porte monnaie		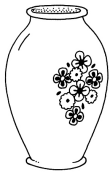 Prix du vase	
			Possible / impossible

Ai-je assez d'argent pour acheter cet objet ?

Pour pouvoir acheter cet objet,il faut que le nombre de l'argent qui est dans mon porte monnaie soit plus grand ou pareil que le prix de l'objet.

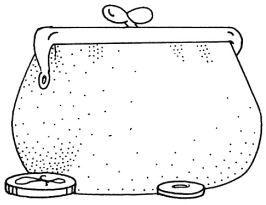	Dans mon porte monnaie, j'ai 9 euros.

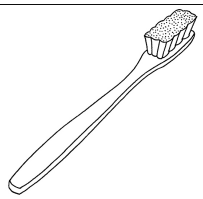	Une brosse à dents coûte 3 euros.

Est-ce que j'ai assez d'argent pour acheter la brosse à dents ?

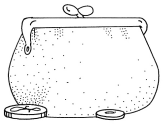 Argent dans mon porte monnaie		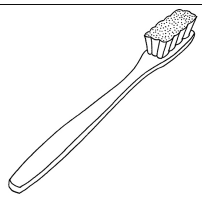 Prix de la brosse à dents	
			Possible / impossible

Ai-je assez d'argent pour acheter cet objet ?

Pour pouvoir acheter cet objet,il faut que le nombre de l'argent qui est dans mon porte monnaie soit plus grand ou pareil que le prix de l'objet.

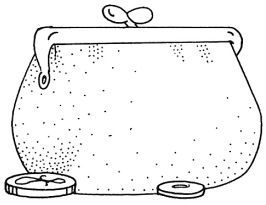	Dans mon porte monnaie, j'ai **1 euro.**

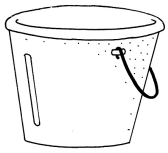	Un seau coûte **2 euros.**

Est-ce que j'ai assez d'argent pour acheter le seau ?

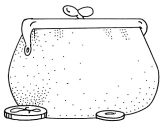 Argent dans mon porte monnaie		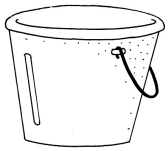 Prix du seau	
			Possible / impossible

Ai-je assez d'argent pour acheter cet objet ?

Pour pouvoir acheter cet objet,il faut que le nombre de l'argent qui est dans mon porte monnaie soit plus grand ou pareil que le prix de l'objet.

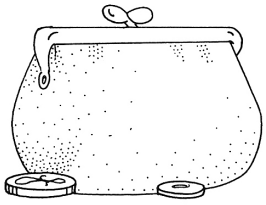	Dans mon porte monnaie, j'ai **4 euros.**

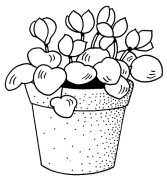	Un pot de fleurs coûte **10 euros.**

Est-ce que j'ai assez d'argent pour acheter le pot de fleurs ?

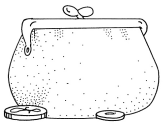 Argent dans mon porte monnaie		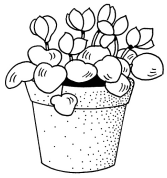 Prix du pot de fleurs	
			Possible / impossible

Ai-je assez d'argent pour acheter cet objet ?

Pour pouvoir acheter cet objet,il faut que le nombre de l'argent qui est dans mon porte monnaie soit plus grand ou pareil que le prix de l'objet.

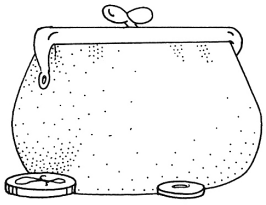	Dans mon porte monnaie, j'ai **10 euros.**

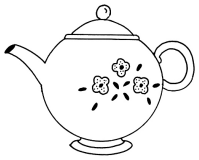	Une théière coûte **7 euros.**

Est-ce que j'ai assez d'argent pour acheter la théière ?

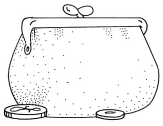 Argent dans mon porte monnaie		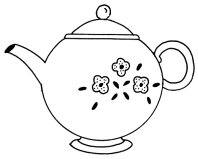 Prix de la théière	
			Possible / impossible

Ai-je assez d'argent pour acheter cet objet ?

Pour pouvoir acheter cet objet,il faut que le nombre de l'argent qui est dans mon porte monnaie soit plus grand ou pareil que le prix de l'objet.

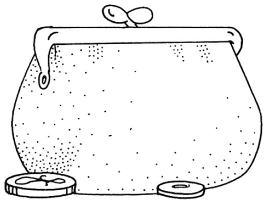	Dans mon porte monnaie, j'ai **6 euros.**

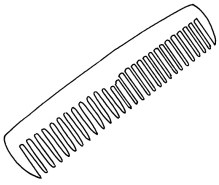	Un peigne coûte **2 euros.**

Est-ce que j'ai assez d'argent pour acheter le peigne ?

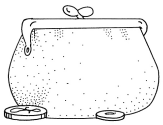 Argent dans mon porte monnaie		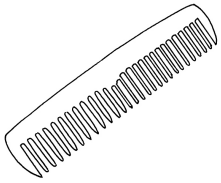 Prix du peigne	
			Possible / impossible

Ai-je assez d'argent pour acheter cet objet ?

Pour pouvoir acheter cet objet,il faut que le nombre de l'argent qui est dans mon porte monnaie soit plus grand ou pareil que le prix de l'objet.

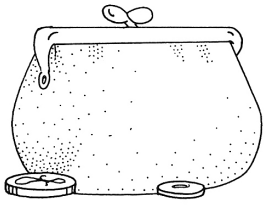	Dans mon porte monnaie, j'ai 9 euros.

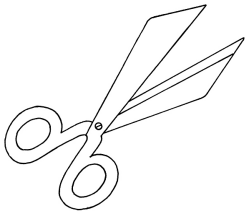	Une paire de ciseaux coûte 7 euros.

Est-ce que j'ai assez d'argent pour acheter la paire de ciseaux ?

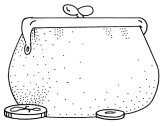 Argent dans mon porte monnaie		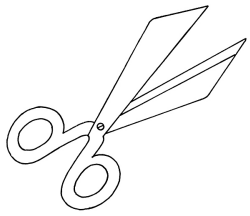 Prix de la paire de ciseaux	
			Possible / impossible

Ai-je assez d'argent pour acheter cet objet ?

Pour pouvoir acheter cet objet,il faut que le nombre de l'argent qui est dans mon porte monnaie soit plus grand ou pareil que le prix de l'objet.

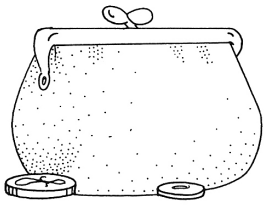	Dans mon porte monnaie, j'ai **2 euros.**

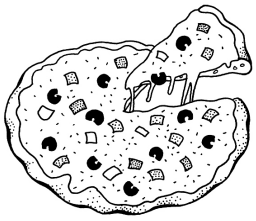	Une pizza coûte **9 euros.**

Est-ce que j'ai assez d'argent pour acheter la pizza?

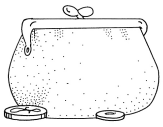 Argent dans mon porte monnaie		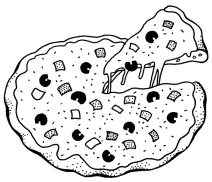 Prix de la pizza	
			Possible / impossible

Ai-je assez d'argent pour acheter cet objet ?

Pour pouvoir acheter cet objet,il faut que le nombre de l'argent qui est dans mon porte monnaie soit plus grand ou pareil que le prix de l'objet.

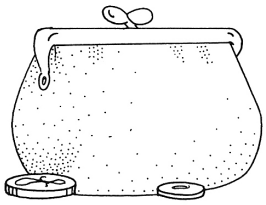	Dans mon porte monnaie, j'ai **6 euros.**

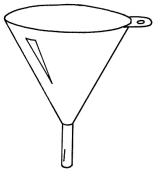	Un entonnoir coûte **2 euros.**

Est-ce que j'ai assez d'argent pour acheter l'entonnoir

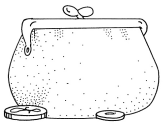 Argent dans mon porte monnaie		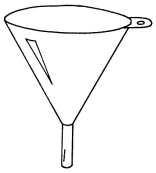 Prix de l'entonnoir	
			Possible / impossible

Ai-je assez d'argent pour acheter cet objet ?

Pour pouvoir acheter cet objet,il faut que le nombre de l'argent qui est dans mon porte monnaie soit plus grand ou pareil que le prix de l'objet.

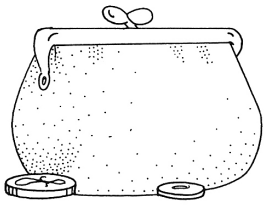	Dans mon porte monnaie, j'ai 1 euro.

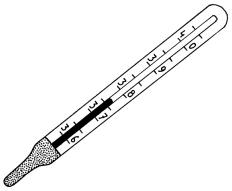	Un thermomètre coûte 10 euros.

Est-ce que j'ai assez d'argent pour acheter le thermomètre ?

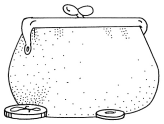 Argent dans mon porte monnaie		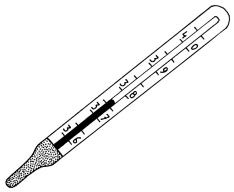 Prix du thermomètre	
			Possible / impossible

Ai-je assez d'argent pour acheter cet objet ?

Pour pouvoir acheter cet objet,il faut que le nombre de l'argent qui est dans mon porte monnaie soit plus grand ou pareil que le prix de l'objet.

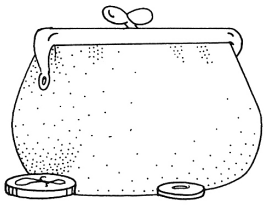	Dans mon porte monnaie, j'ai **8 euros.**

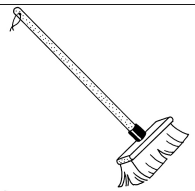	Un balai coûte **5 euros.**

Est-ce que j'ai assez d'argent pour acheter le balai ?

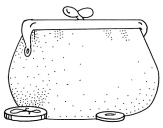 Argent dans mon porte monnaie		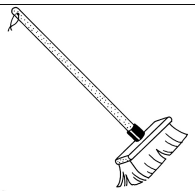 Prix du balai	
			Possible / impossible

Ai-je assez d'argent pour acheter cet objet ?

Pour pouvoir acheter cet objet,il faut que le nombre de l'argent qui est dans mon porte monnaie soit plus grand ou pareil que le prix de l'objet.

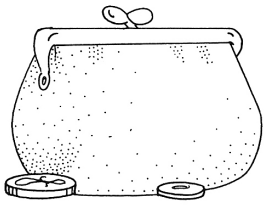	Dans mon porte monnaie, j'ai **3 euros.**

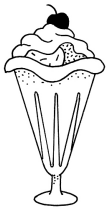	Une glace coûte **6 euros.**

Est-ce que j'ai assez d'argent pour acheter la glace ?

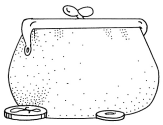 Argent dans mon porte monnaie		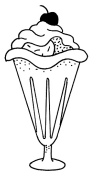 Prix de la glace	
			Possible / impossible